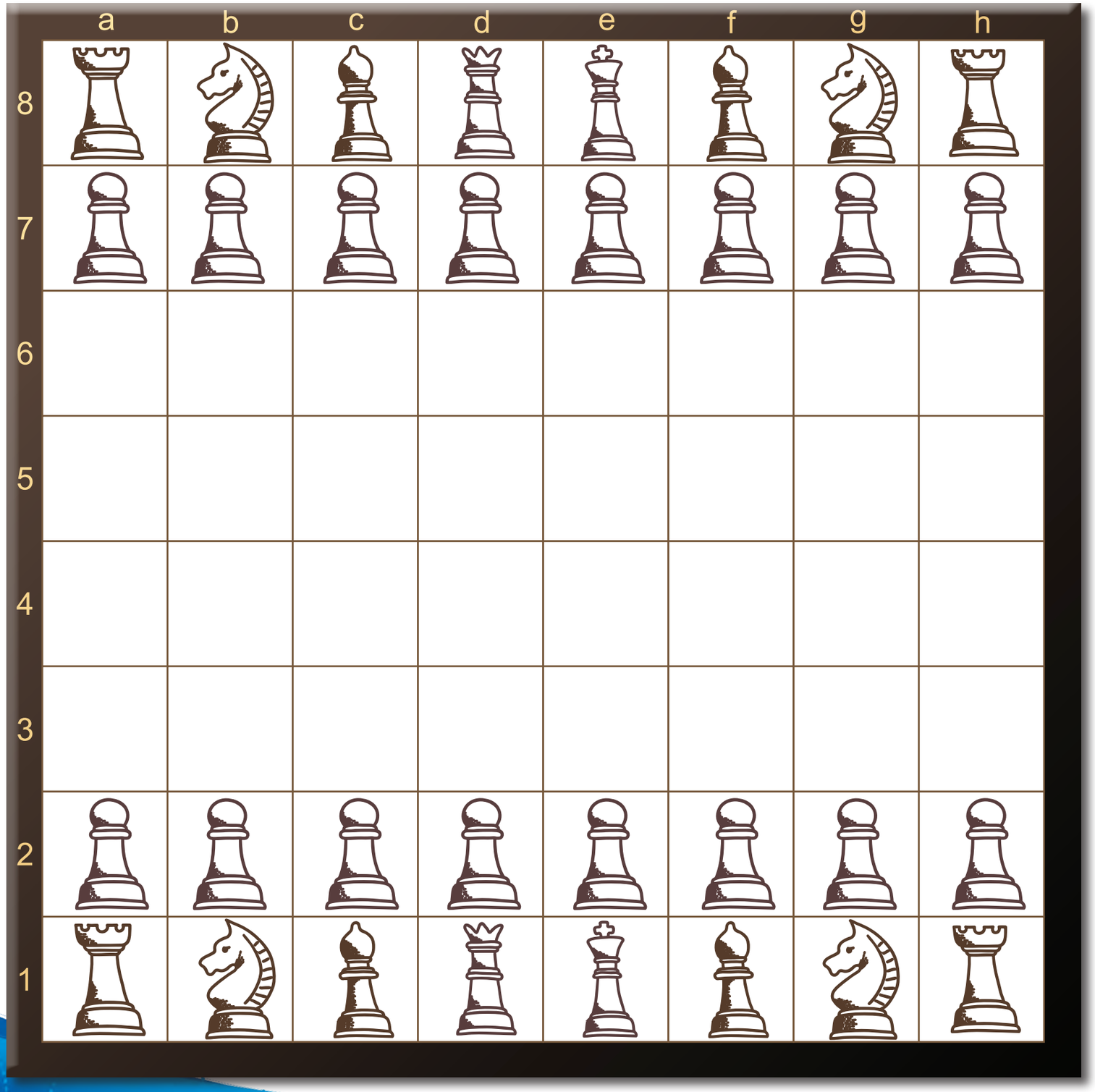

- Folosind alternanța, pictează tabla și piesele de șah.

Lumea plantelor
Casa pădurarului (1 h)

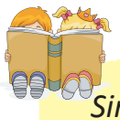

mic dicționar

Simetrie = armonie între părțile unui întreg; corespondență perfectă între jumătățile unui întreg

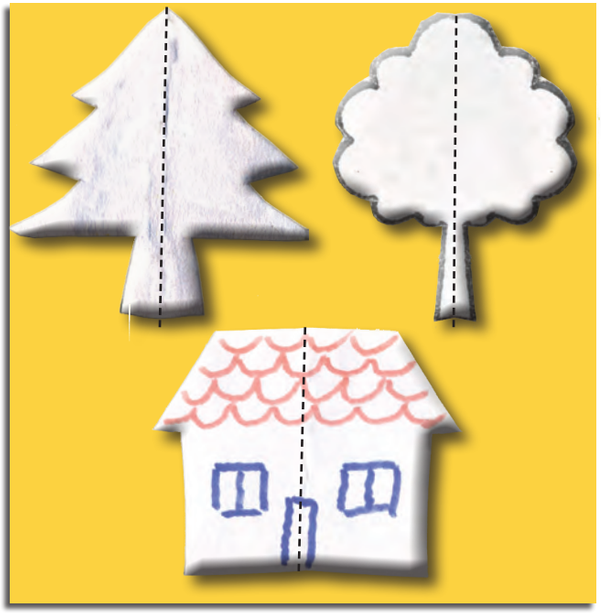

- Observă imaginile și spune cum sunt cele două părți ale fiecărui desen.

Exerciții-joc

- Trasează axe de simetrie la figurile de mai jos, folosind culori diferite.

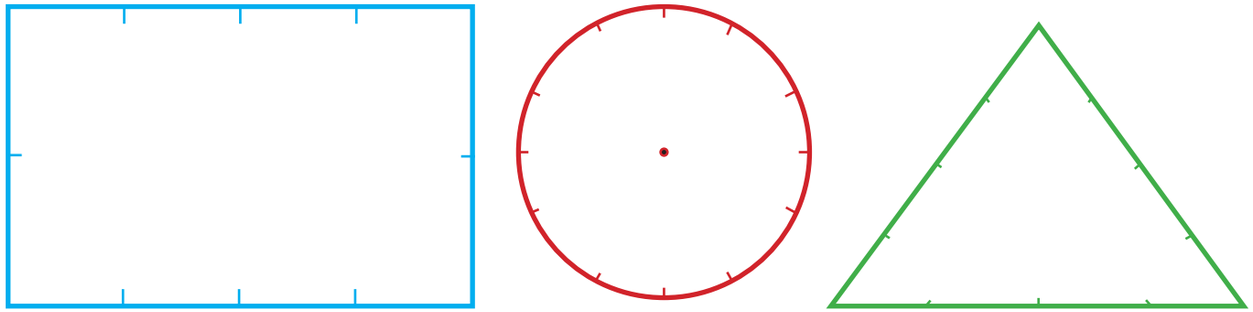

- Completează simetric desenele.

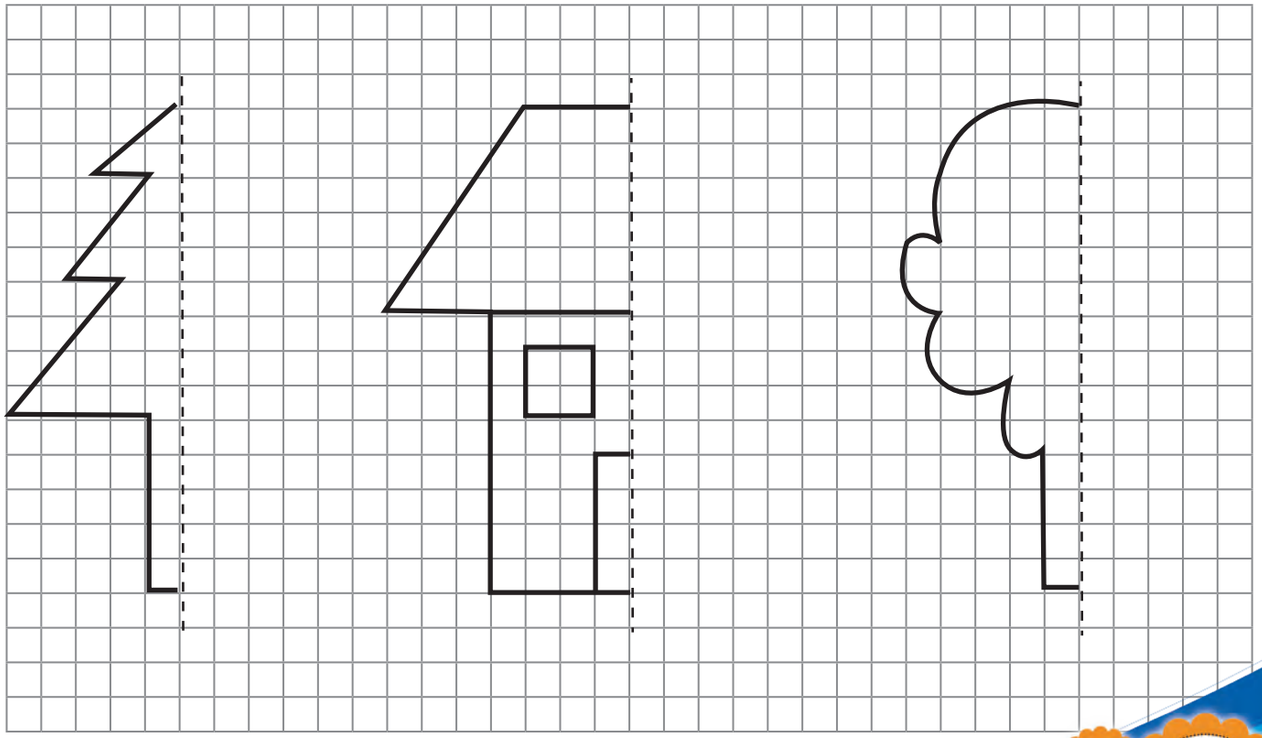

- Lipește casa pădurarului și copacii, apoi decorează-i. Completează compoziția cu acuarele.

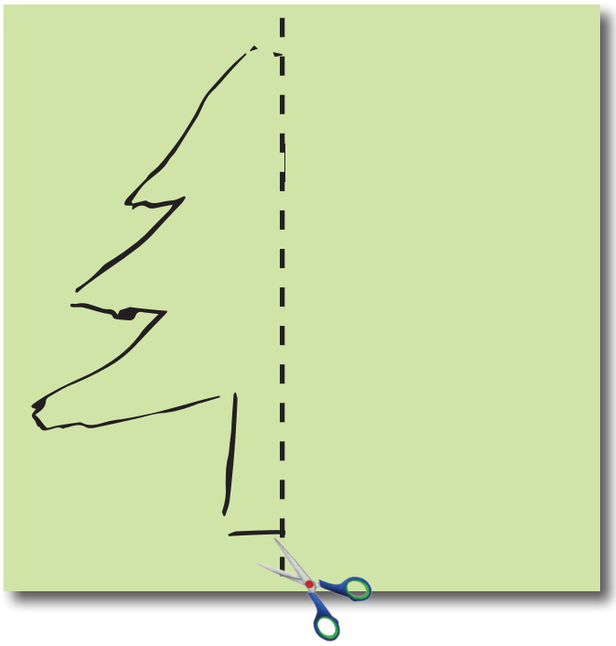

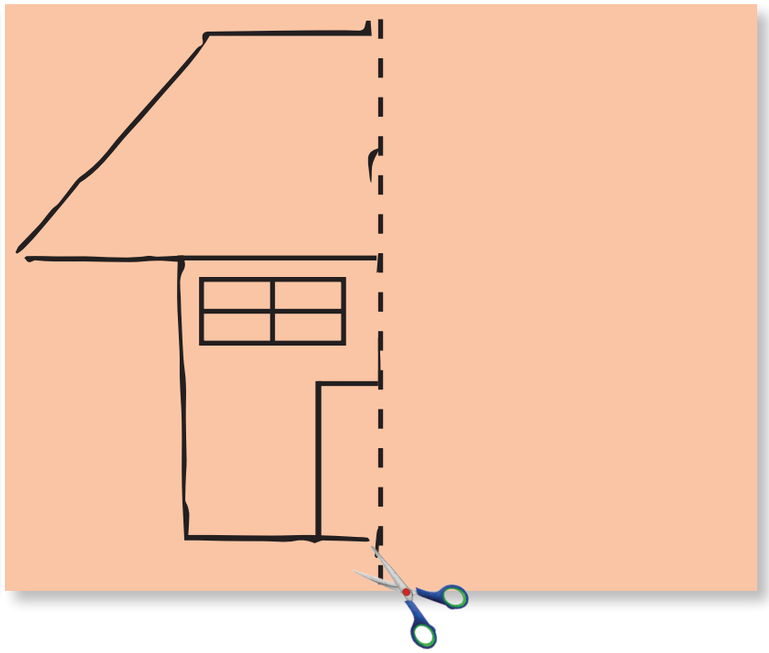

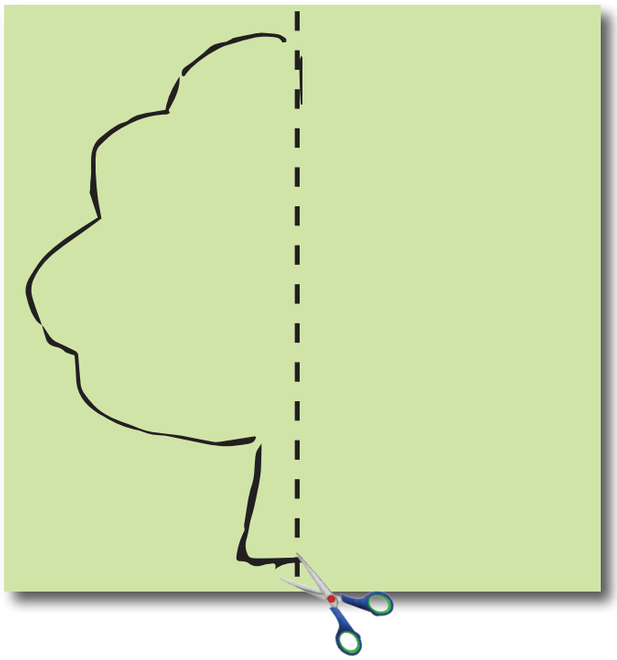

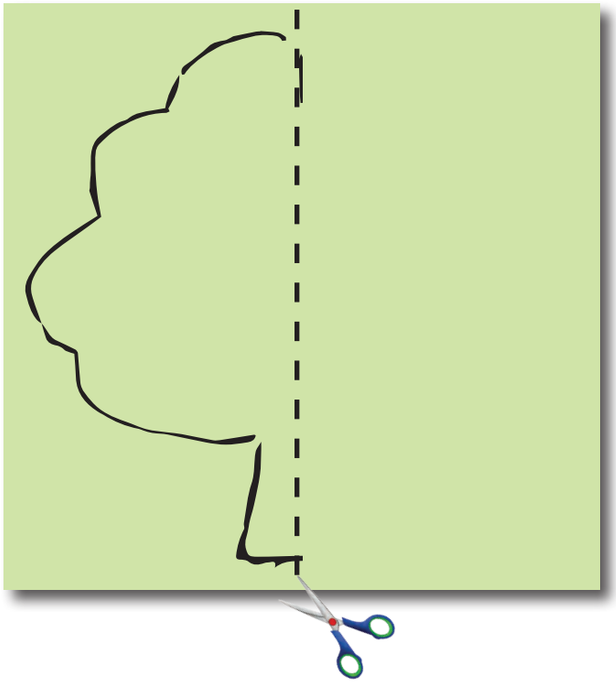

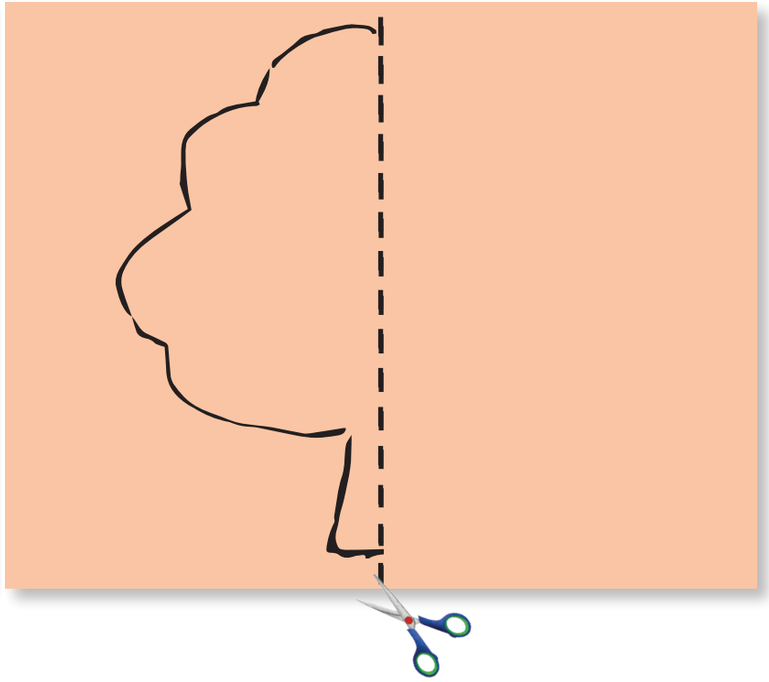

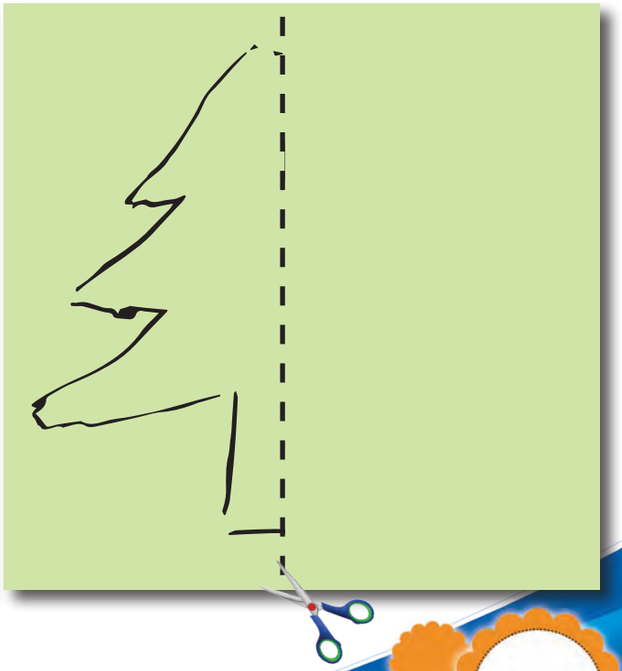

- Decupează pătratele de mai jos, îndoaie-le pe linia punctată, apoi decupează pe conturul figurilor.

Lumea plantelor
Floarea cu 6 petale (1 h)

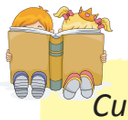

mic dicționar

Culori reci = albastru, verde, violet; culori apropiate de culoarea apei

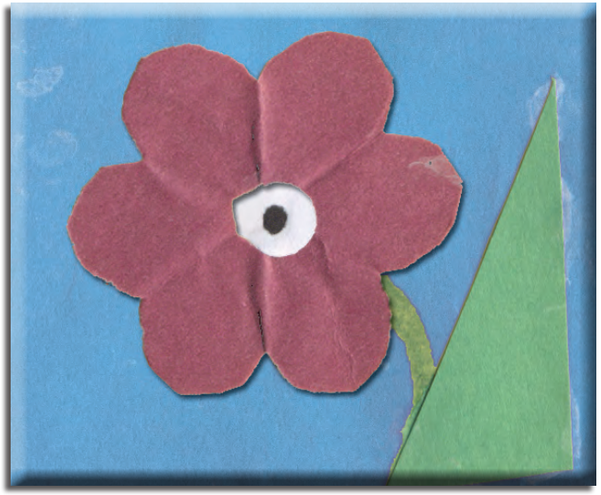

- Observă imaginea și numește culorile folosite.

Materiale necesare

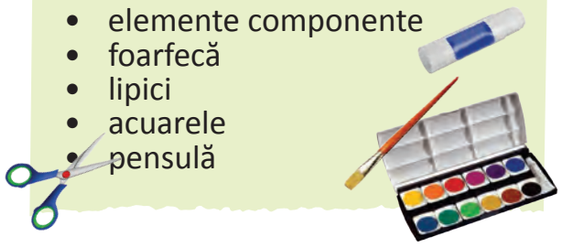

- elemente componente
- foarfecă
- lipici
- acuarele
- pensulă

Exerciții-joc

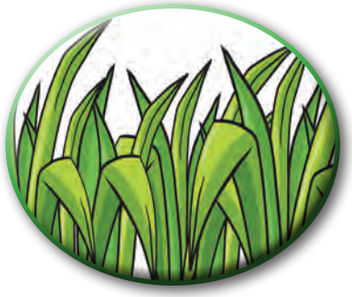

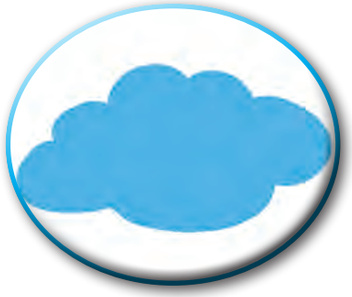

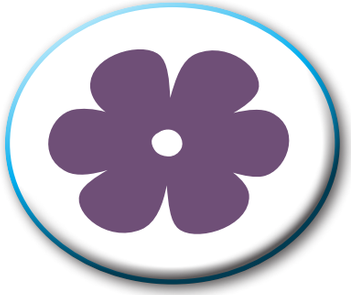

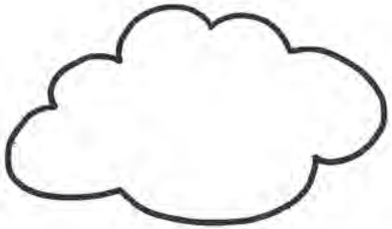

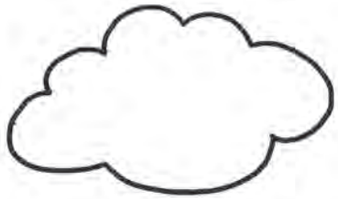

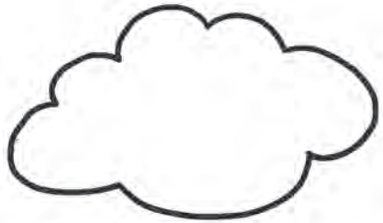

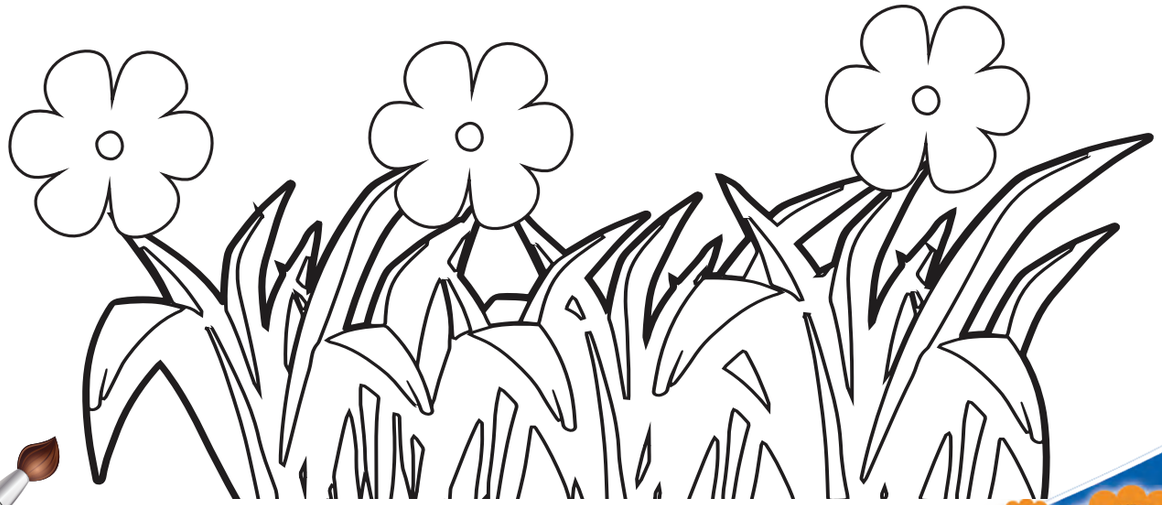

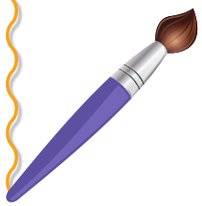

- Pictează imaginea de mai jos, folosind numai culori reci.

- Realizează un peisaj, folosind elementele decupate de la pagina 27.

- Respectă pașii de mai jos pentru a obține floarea cu 6 petale.

A. Decupează pătratele.

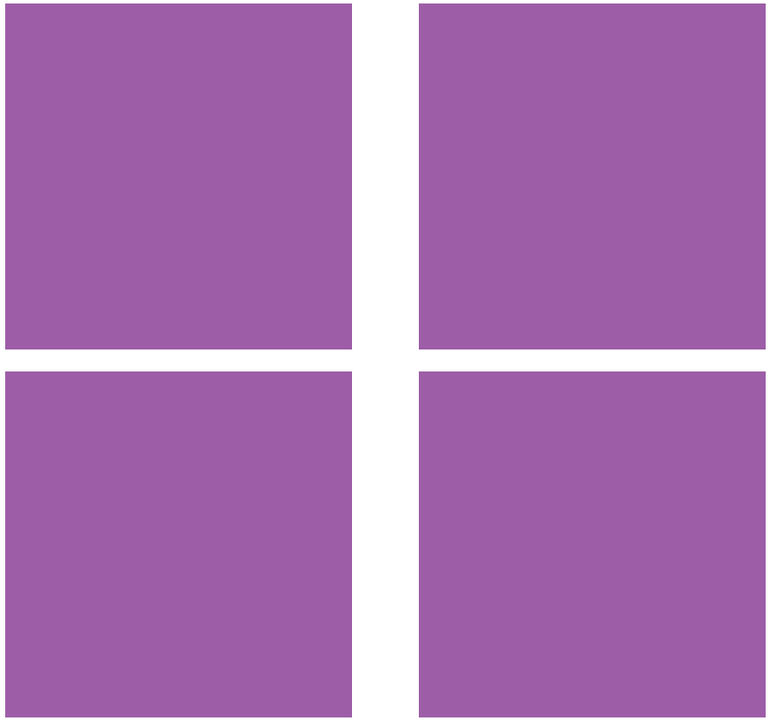

B. Îndoaie fiecare pătrat pe jumătate.

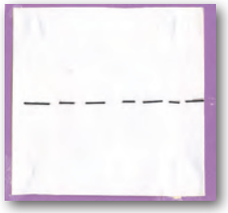

C. Împarte pătratul în 6 părți egale.

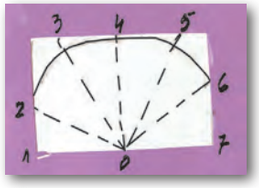

D. Îndoaie, ducând linia 0-7 peste 0-3 și 0-1 peste 0-5.

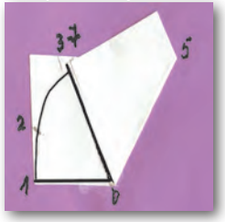

E. Trasează o linie curbă și decupează.

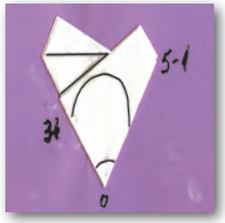

- Decupează formele de mai jos.

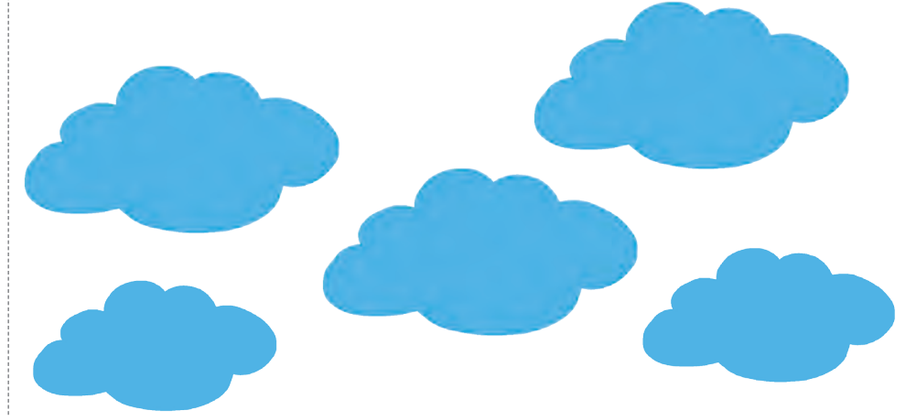

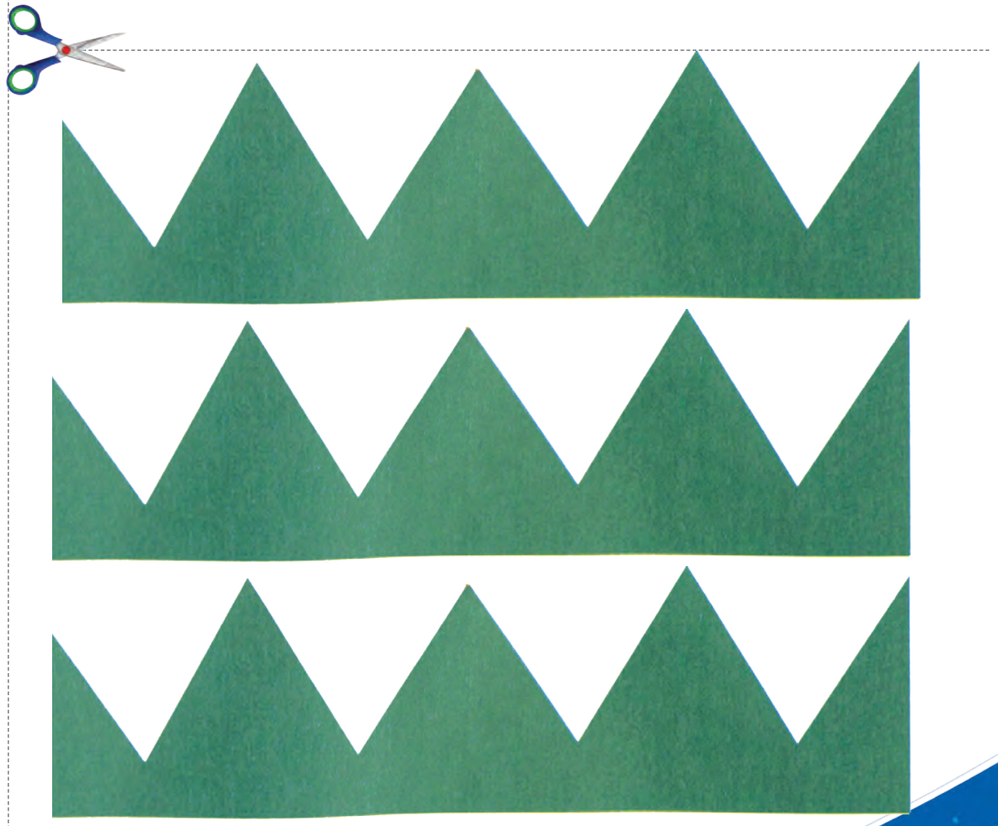